整理のしかた

年　組　名前

/ 24

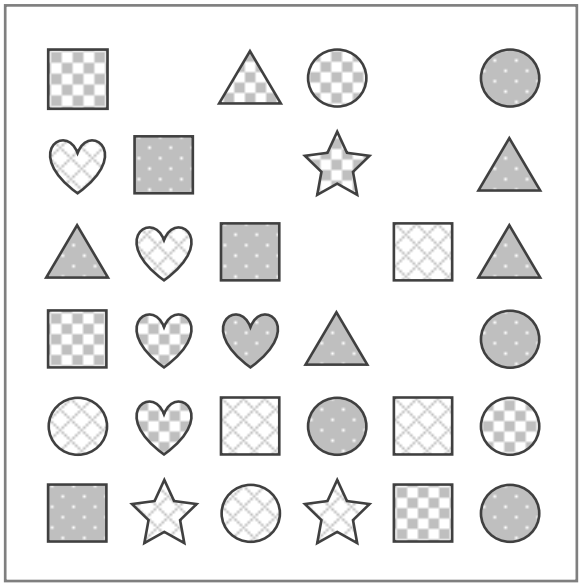

■ 下の図形を 形 と もよう で分けます。

形 と もよう についてまとめた表をつくりましょう。

もよう	○	△	□	☆	♡	合計
	正の字 数					数
合計	数					

整理のしかた

年　組　名前

/ 24

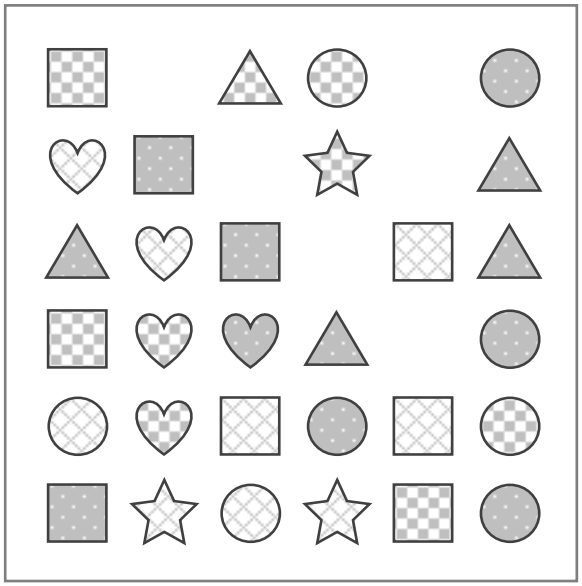

■ 下の図形を 形 と もよう で分けます。

形 と もよう についてまとめた表をつくりましょう。

もよう	○	△	□	☆	♡	合計
	正の字 数 4	4	3	0	1	数 12
	省略 2	0	3	2	2	9
	2	1	3	1	2	9
合計	数 8	5	9	3	5	30