整理のしかた

年　組　名前

/ 24

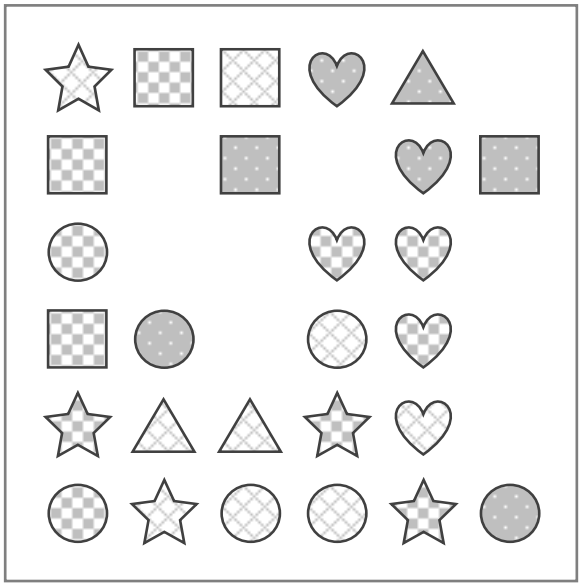

■ 下の図形を 形 と もよう で分けます。

形 と もよう についてまとめた表をつくりましょう。

もよう	○	△	□	☆	♡	合計
	正の字 数					数
合計	数					

整理のしかた

年　組　名前

/ 24

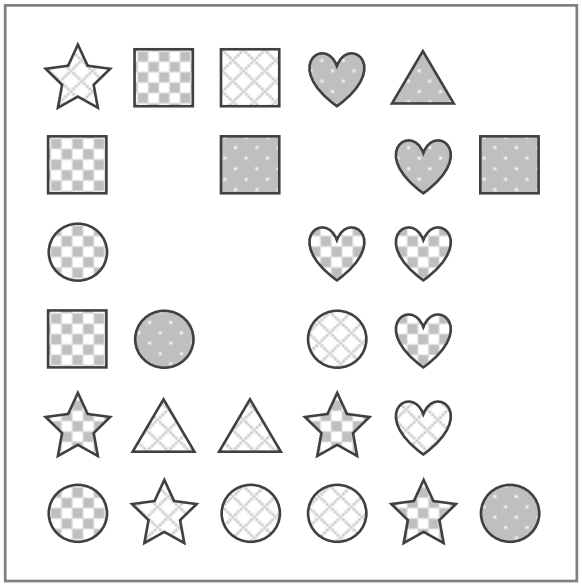

■ 下の図形を 形 と もよう で分けます。

形 と もよう についてまとめた表をつくりましょう。

もよう	○	△	□	☆	♡	合計
	正の字 数 2	1	2	0	2	数 7
	省略 3	2	1	2	1	9
	2	0	3	3	3	11
合計	数 7	3	6	5	6	27