整理のしかた

年　組　名前

/ 24

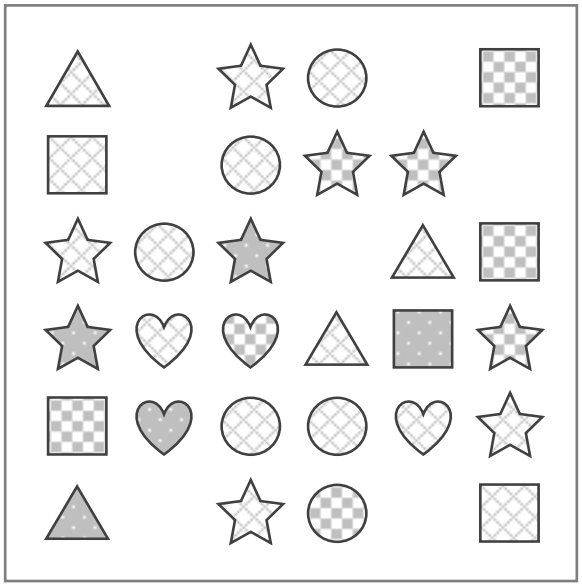

■ 下の図形を 形 と もよう で分けます。

形 と もよう についてまとめた表をつくりましょう。

もよう	○	△	□	☆	♡	合計
	正の字 数					数
合計	数					

整理のしかた

年　組　名前

/ 24

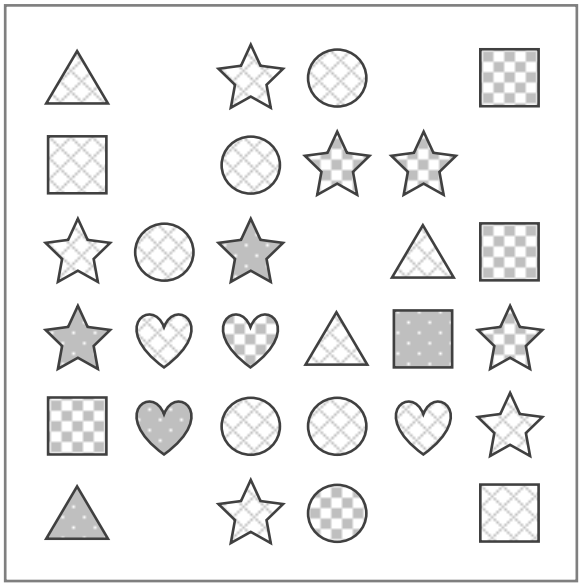

■ 下の図形を 形 と もよう で分けます。

形 と もよう についてまとめた表をつくりましょう。

もよう	○	△	□	☆	♡	合計
	正の字 数 0	1	1	2	1	数 5
	省略 5	3	2	4	2	16
	1	0	3	3	1	8
合計	数 6	4	6	9	4	29