整理のしかた

年　組　名前

/ 24

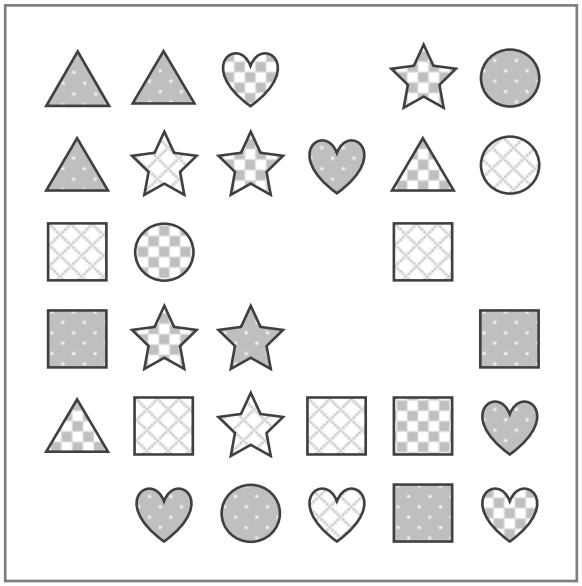

■ 下の図形を 形 と もよう で分けます。

形 と もよう についてまとめた表をつくりましょう。

もよう	○	△	□	☆	♡	合計
	正の字 数					数
合計	数					

整理のしかた

年　組　名前

/ 24

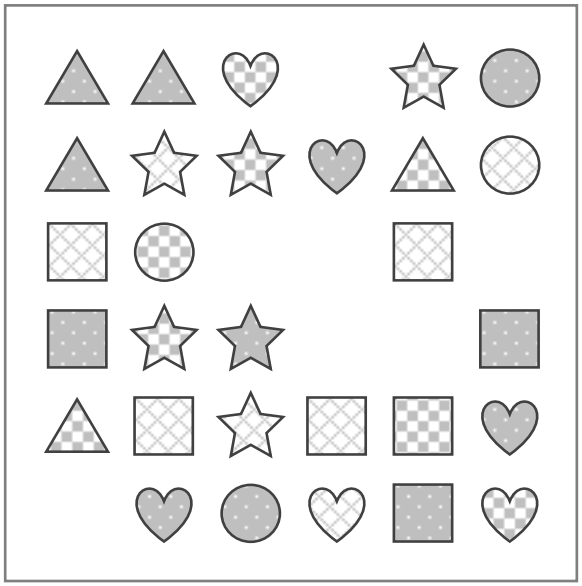

■ 下の図形を 形 と もよう で分けます。

形 と もよう についてまとめた表をつくりましょう。

もよう	○	△	□	☆	♡	合計
	正の字 数 2	3	3	1	3	数 12
	省略 1	0	4	2	1	8
	1	2	1	3	2	9
合計	数 4	5	8	6	6	29