かずしらべ

ねん　　くみ

なまえ

/ 5

■ かず を せいりして しらべます。

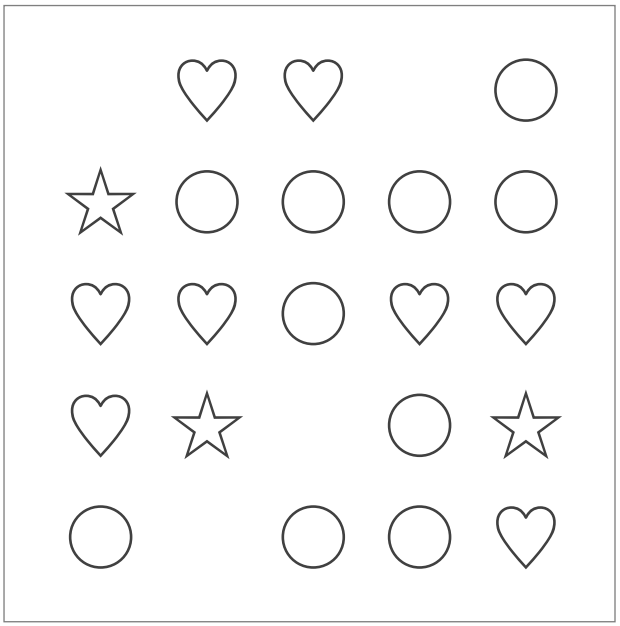

① うえの ず と おなじ かずだけ ひだりから いろを ぬりましょう。

ほし	☆	☆	☆	☆	☆	☆	☆	☆	☆	☆
はあと	♡	♡	♡	♡	♡	♡	♡	♡	♡	♡
まる	○	○	○	○	○	○	○	○	○	○

② いちばん おおいのは どれですか。

③ いちばん すくないのは どれですか。

かずしらべ

ねん　　くみ

なまえ

/ 5

■ かず を せいりして しらべます。

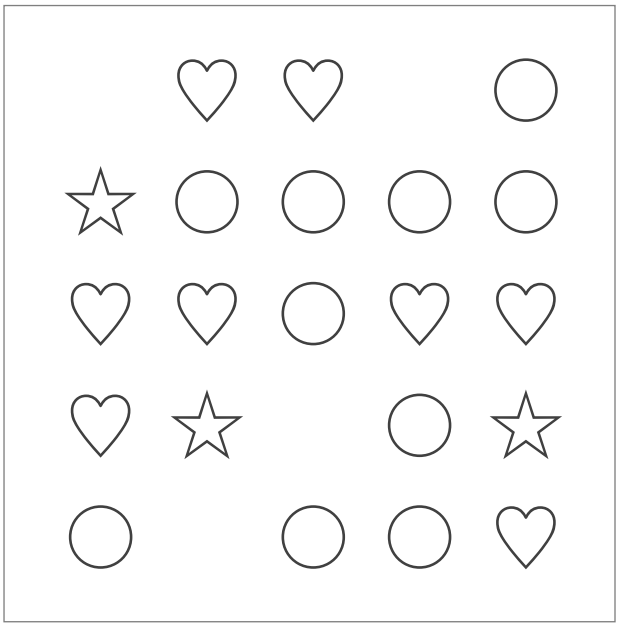

①

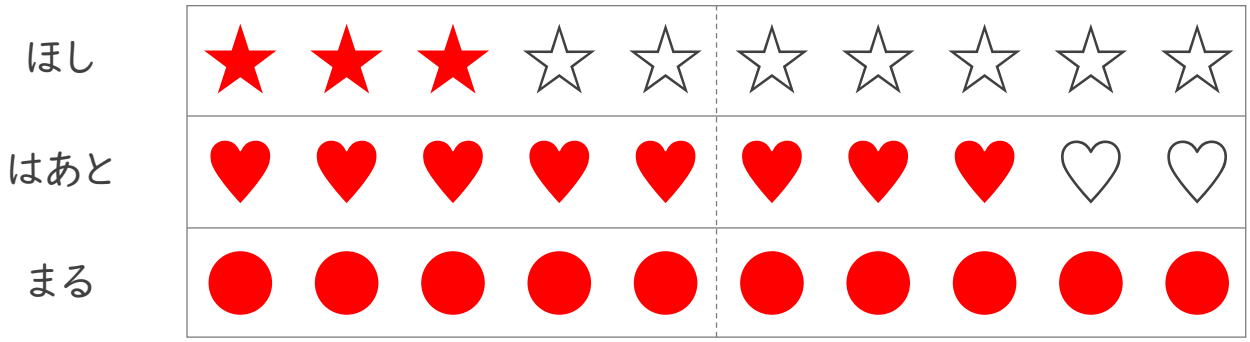

うえの ず と おなじ かずだけ ひだりから いろを ぬりましょう。

② いちばん おおいのは どれですか。

まる

③ いちばん すくないのは どれですか。

ほし