


お金を数える

年 組 名前

/ 4

■ 硬貨(こうか)を数えて、合計の金額(きんがく)を答えましょう。

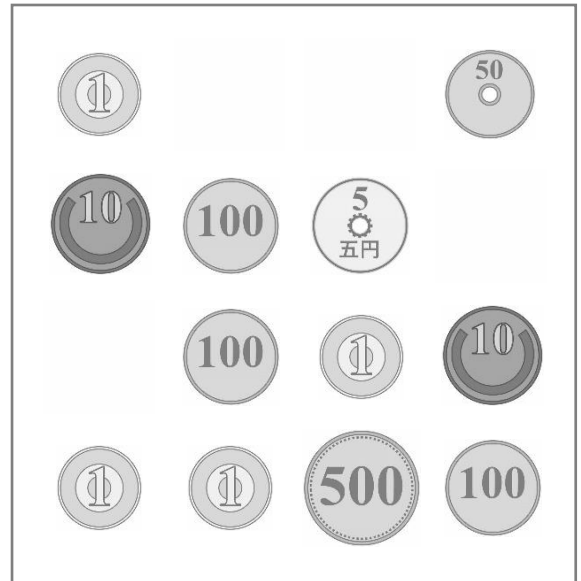
①



①

円


②



②

円


③



③

円

④



④

円


お金を数える

年 組 名前

/ 4

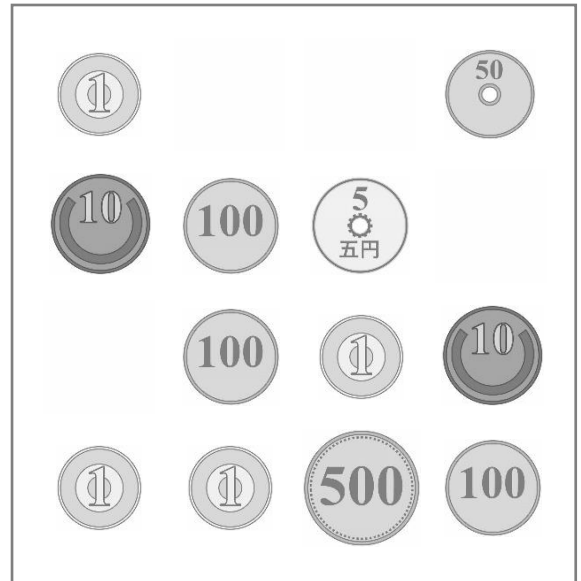
■ 硬貨(こうか)を数えて、合計の金額(きんがく)を答えましょう。

①




① 486 円

②




② 879 円

③



③ 249 円

④



④ 1338 円