お金を数える

年　　組　名前

/ 4

■ 硬貨(こうか)を数えて、合計の金額(きんがく)を答えましょう。

①

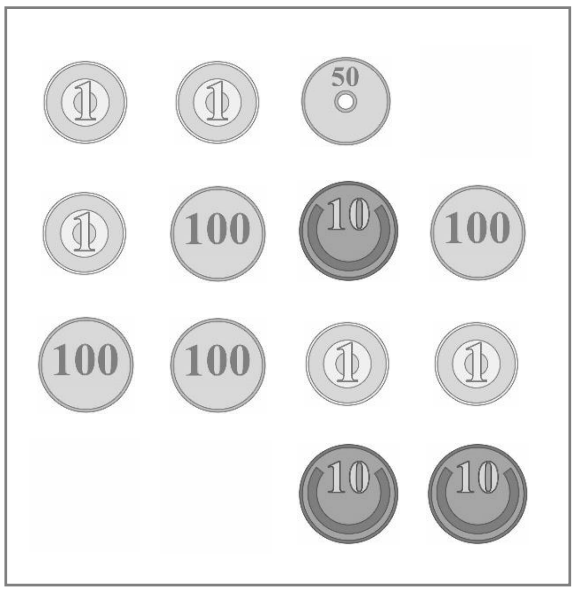

①　　円

②

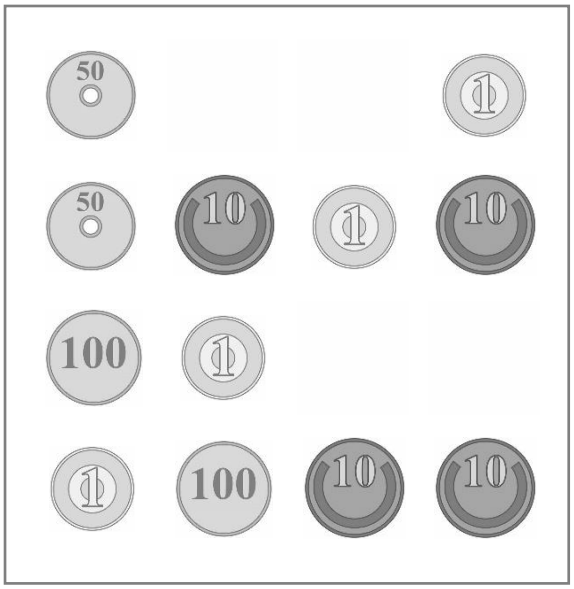

②　　円

③

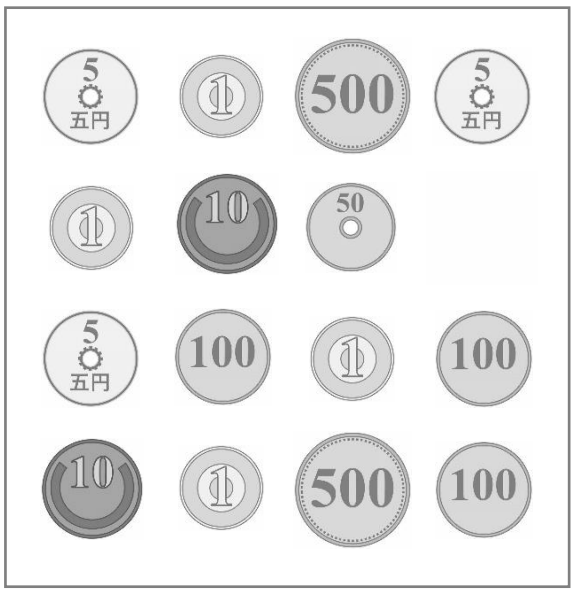

③　　円

④

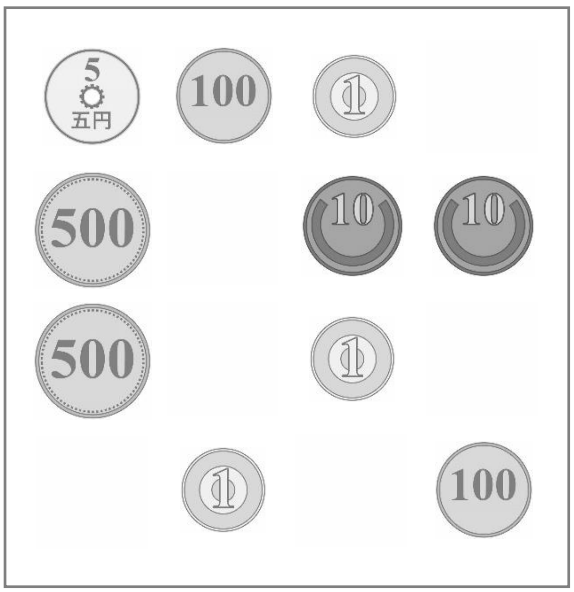

④　　円

お金を数える

年　組　名前

/ 4

■ 硬貨(こうか)を数えて、合計の金額(きんがく)を答えましょう。

①

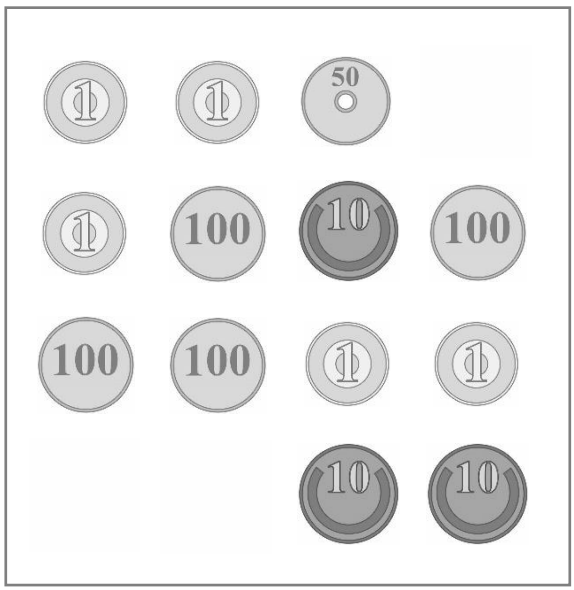

②

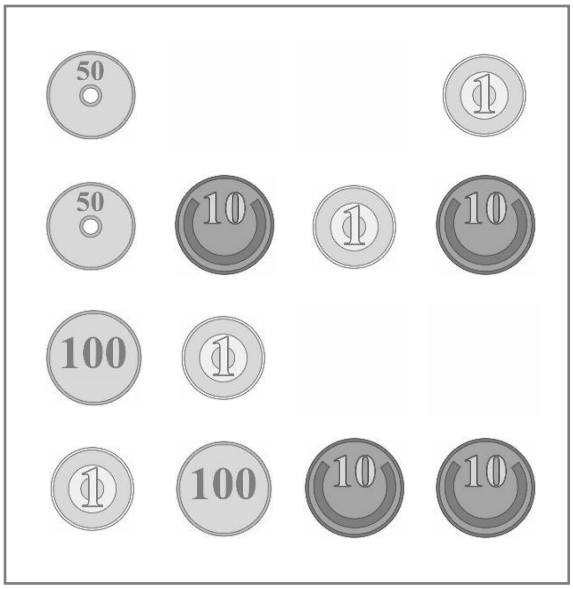

① 485 円

② 344 円

③

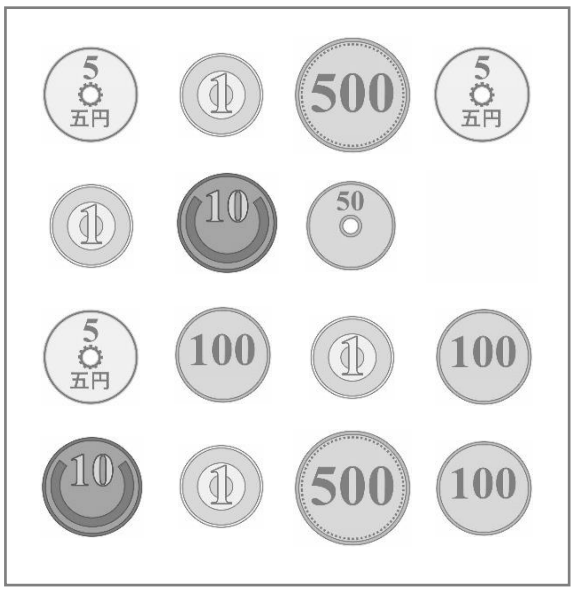

④

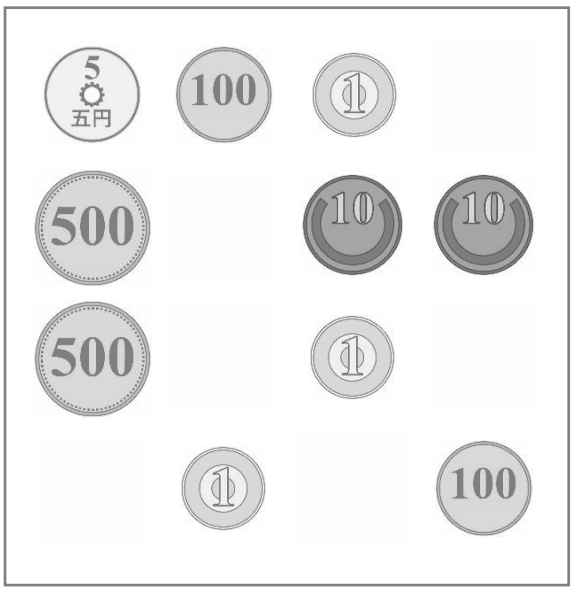

③ 1389 円

④ 1228 円