お金を数える

年　　組　名前

/ 4

■ 硬貨(こうか)を数えて、合計の金額(きんがく)を答えましょう。

①

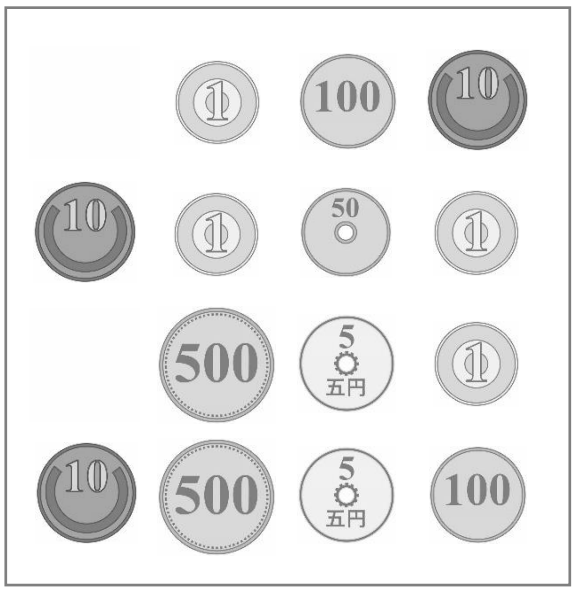

①　　円

②

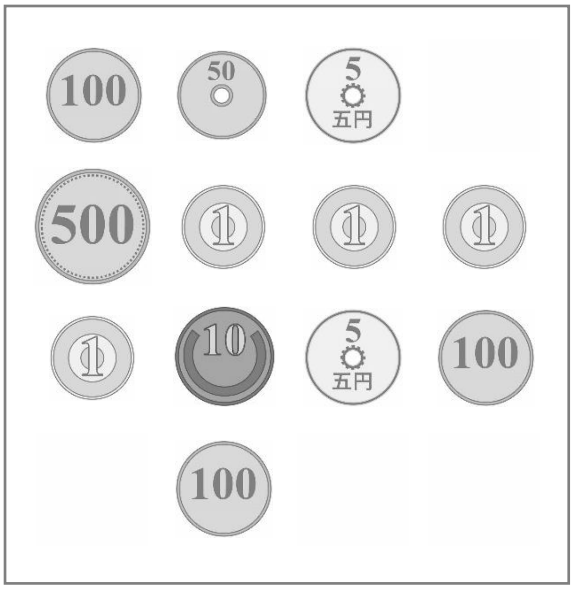

②　　円

③

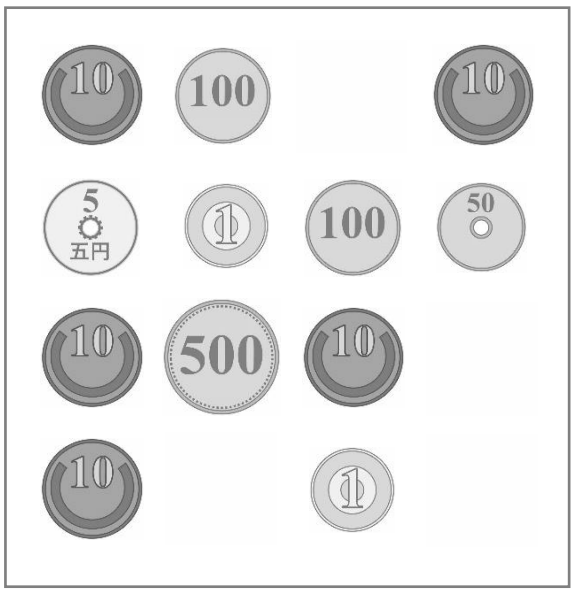

③　　円

④

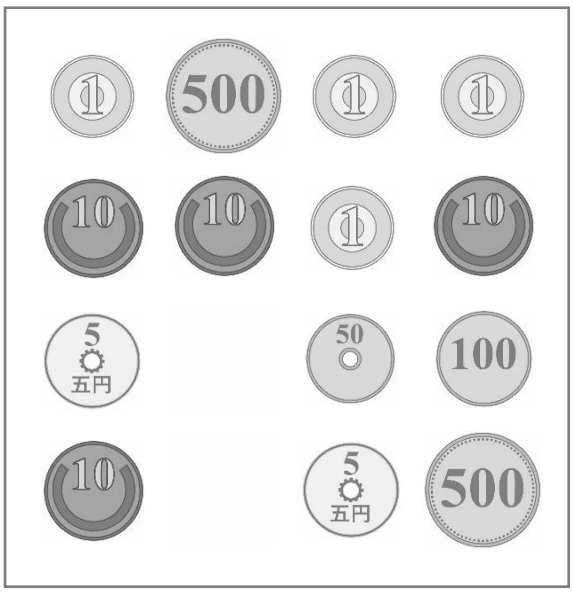

④　　円

お金を数える

年　　組　名前

/ 4

■ 硬貨(こうか)を数えて、合計の金額(きんがく)を答えましょう。

①

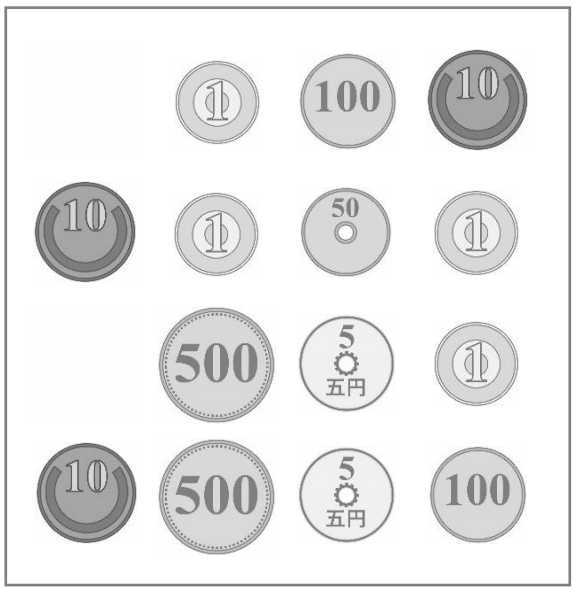

①　1294　円

②

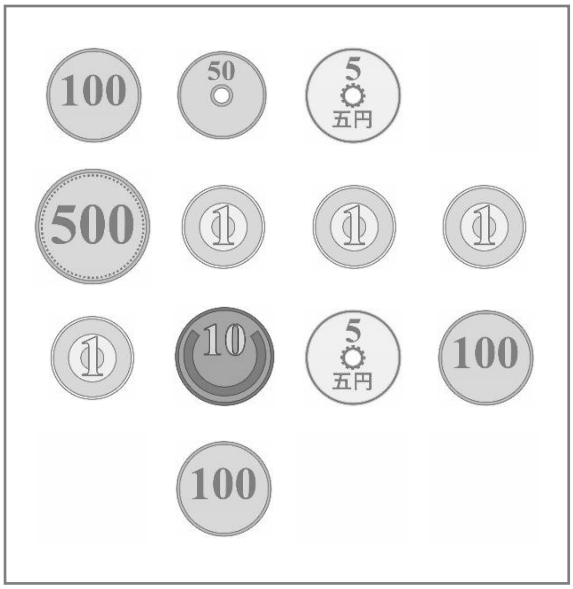

②　874　円

③

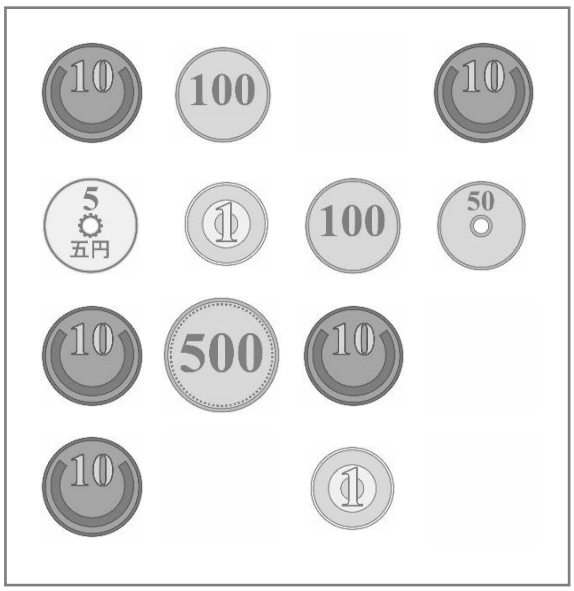

③　807　円

④

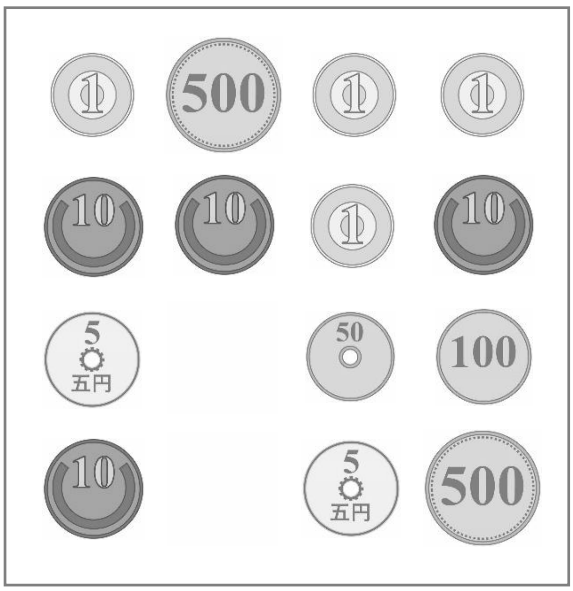

④　1204　円