二等辺三角形の作図

年　　組　名前

/ 2

■ コンパスをつかって、つぎのような二等辺三角形をかきましょう。

① 3辺の長さが

8cm , 6cm , 6cm

② 3辺の長さが

3cm , 6cm , 6cm

二等辺三角形の作図

年　　組　名前

/ 2

■ コンパスをつかって、つぎのような二等辺三角形をかきましょう。

①

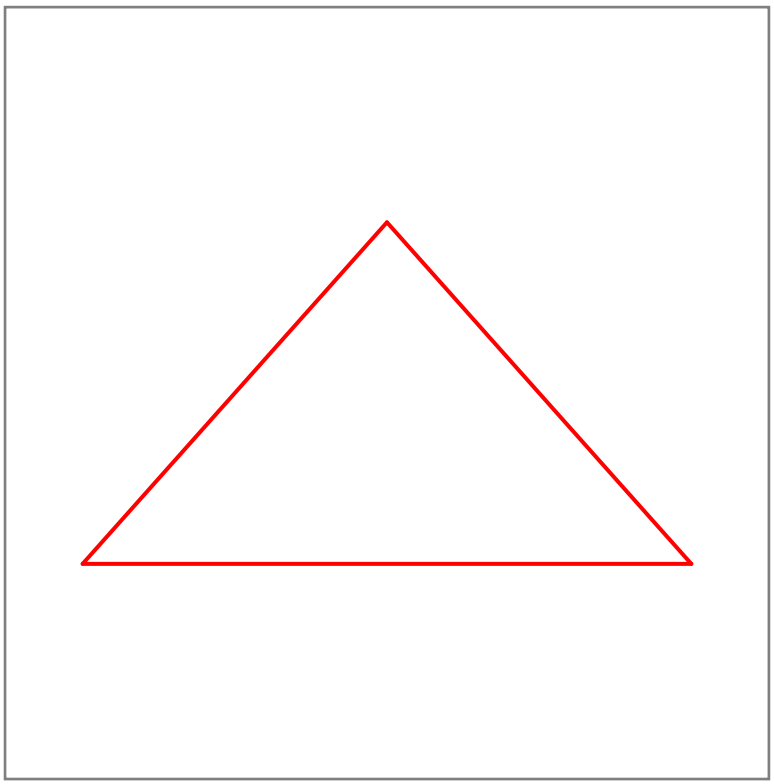

3辺の長さが

8cm , 6cm , 6cm

②

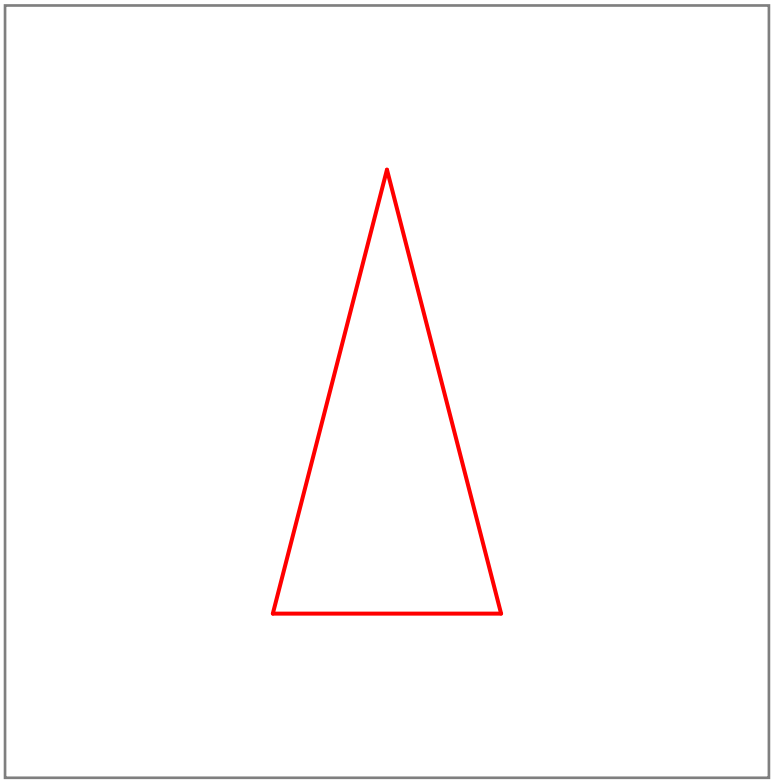

3辺の長さが

3cm , 6cm , 6cm