二等辺三角形の作図

年　　組　名前

/ 2

■ コンパスをつかって、つぎのような二等辺三角形をかきましょう。

① 3辺の長さが

4cm , 5cm , 5cm

② 3辺の長さが

3cm , 8cm , 8cm

二等辺三角形の作図

年　　組　名前

/ 2

■ コンパスをつかって、つぎのような二等辺三角形をかきましょう。

①

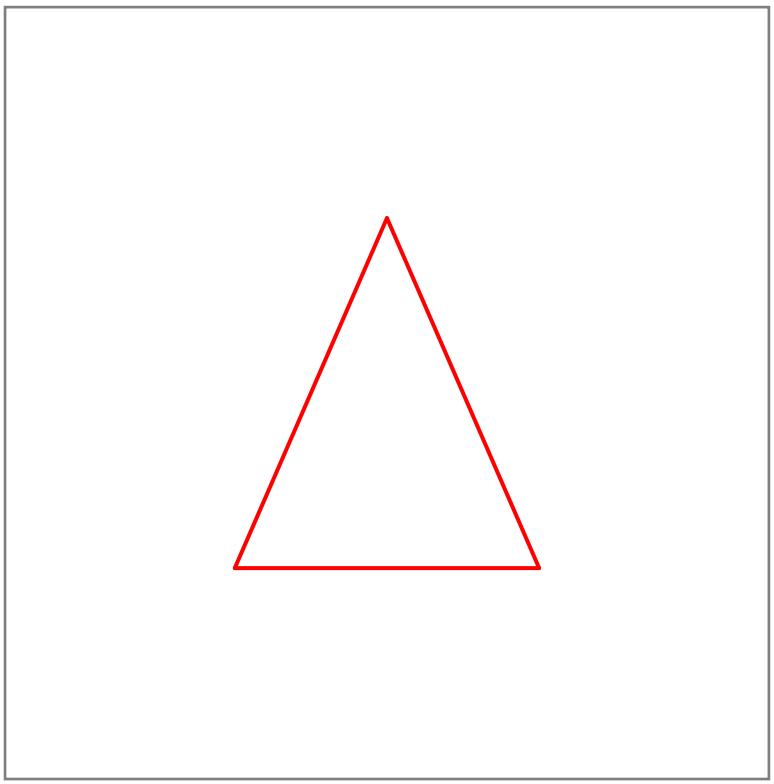

3辺の長さが

4cm , 5cm , 5cm

②

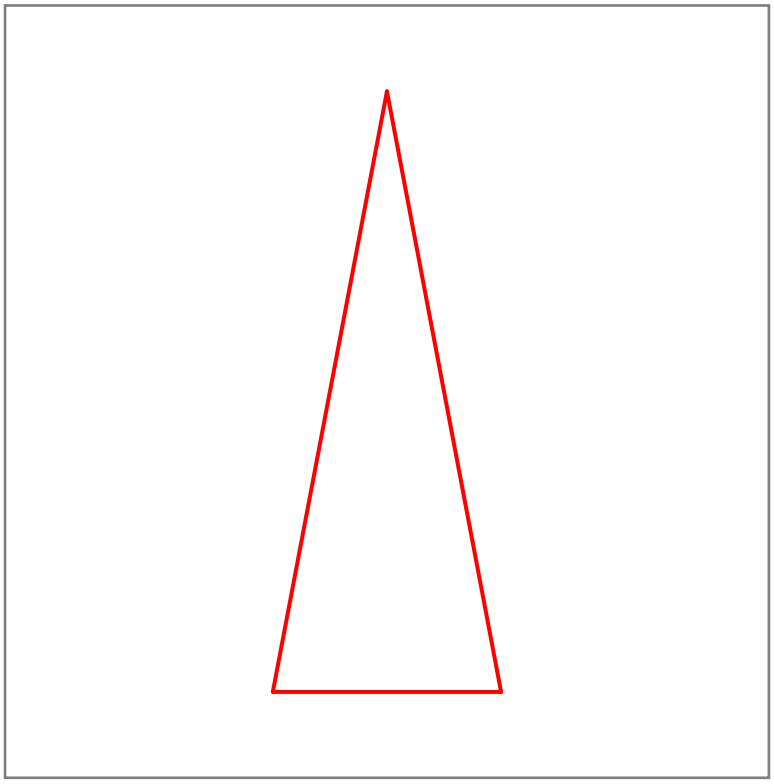

3辺の長さが

3cm , 8cm , 8cm