コンパスの使い方

年　　組　名前

/ 2

■ コンパスを使って、円をかきましょう。

①

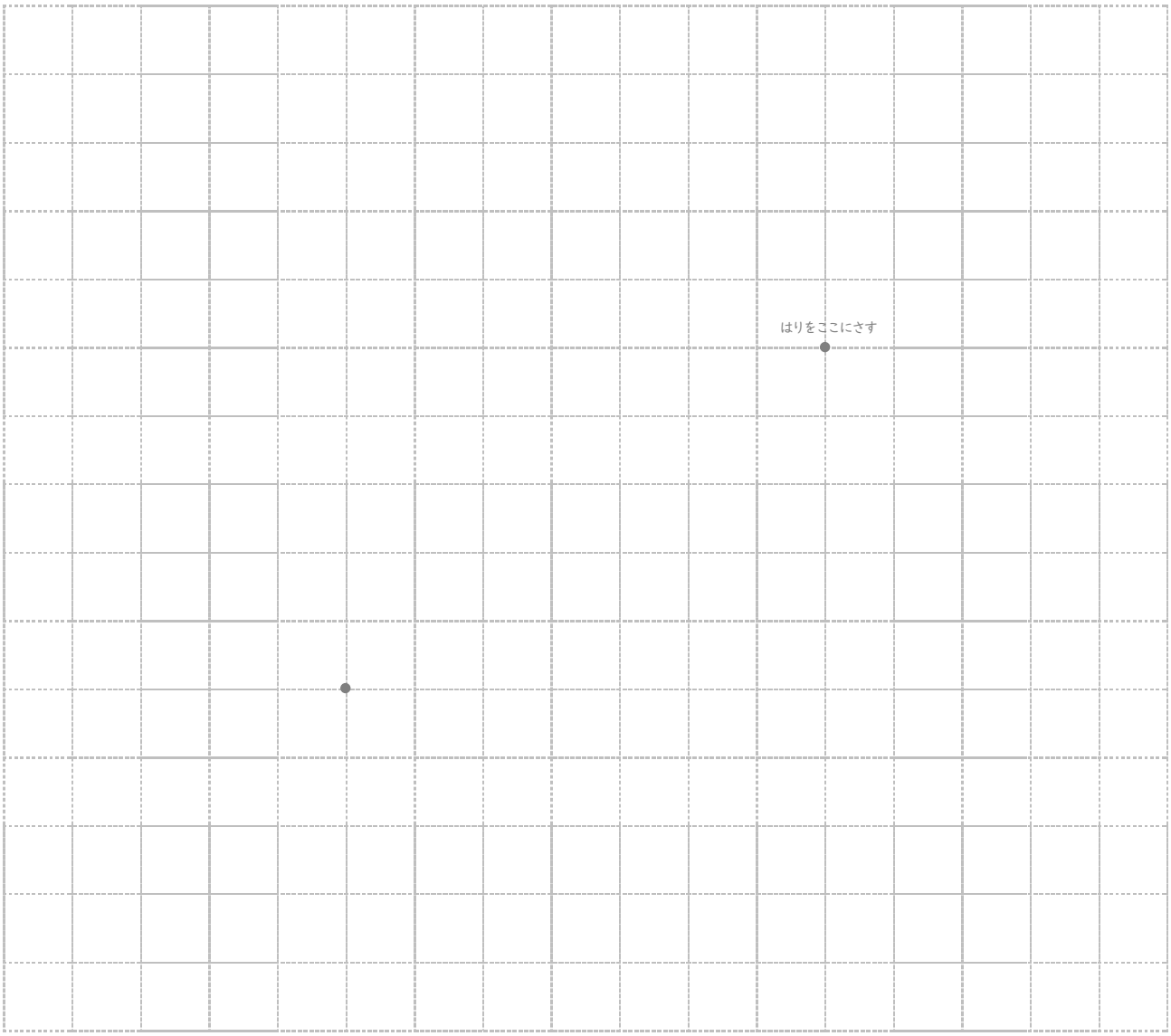

半径が 4cm の円を 2 つ

②

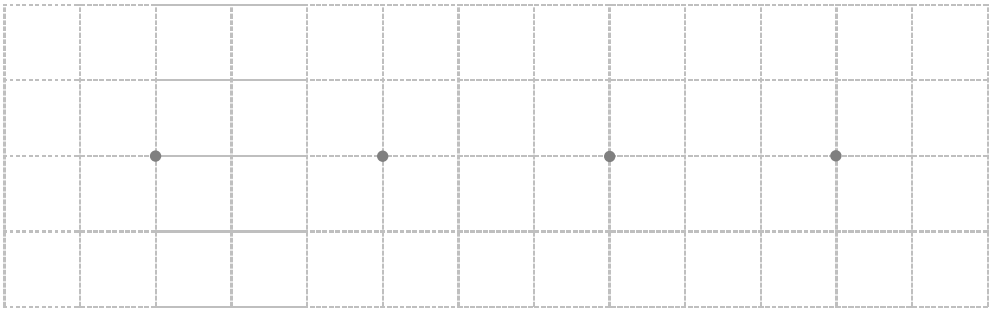

半径が 1cm の円を 4 つ

コンパスの使い方

年　　組　名前

/ 2

■ コンパスを使って、円をかきましょう。

①

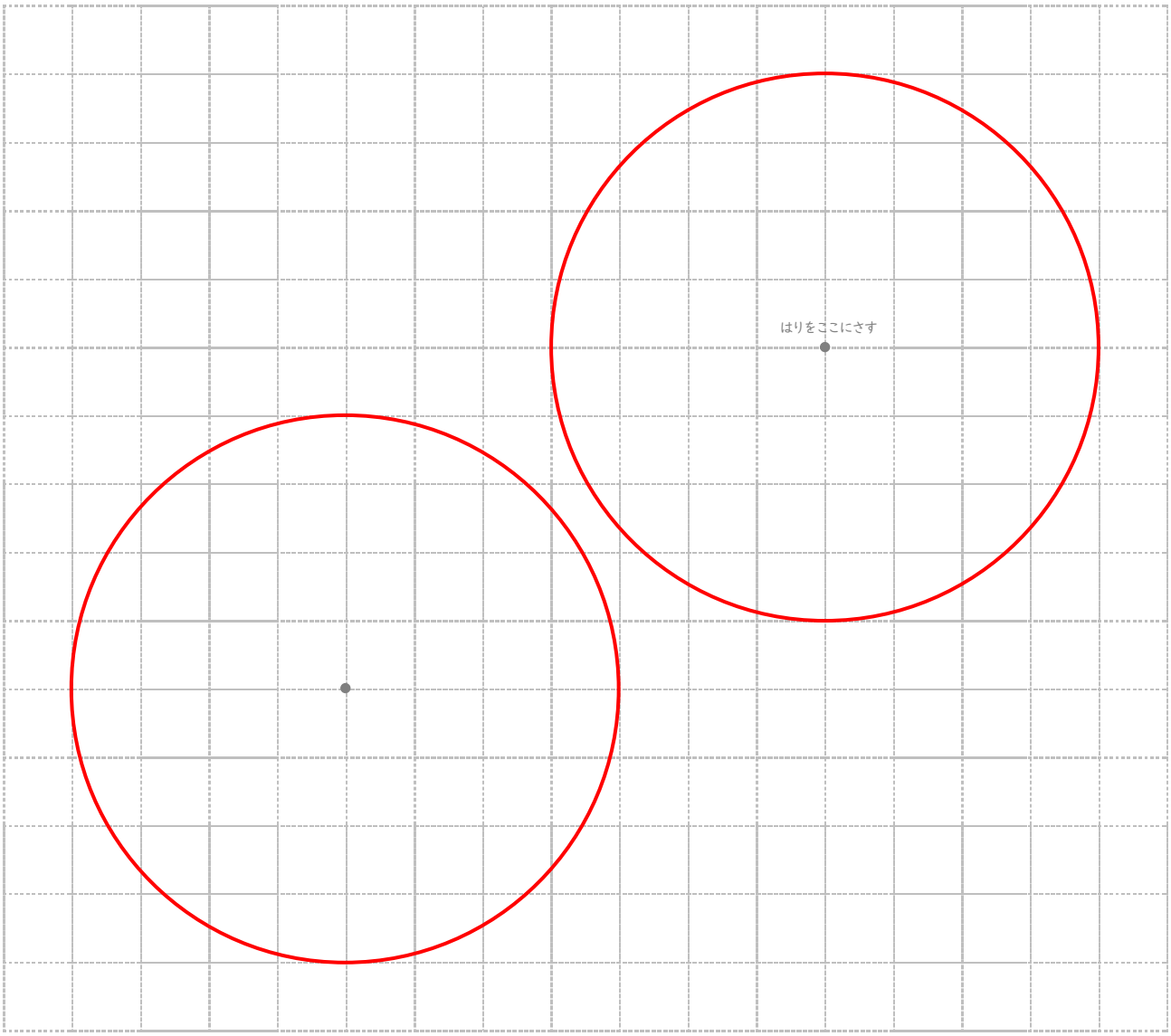

半径が 4cm の円を 2 つ

②

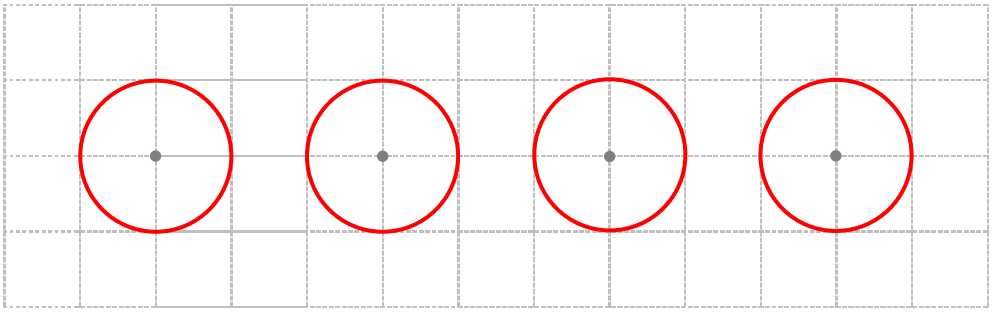

半径が 1cm の円を 4 つ