拡大図のかき方

年　　組　名前

/ 3

■ 頂点Aを中心として、次のような三角形の拡大図をかきましょう。

①

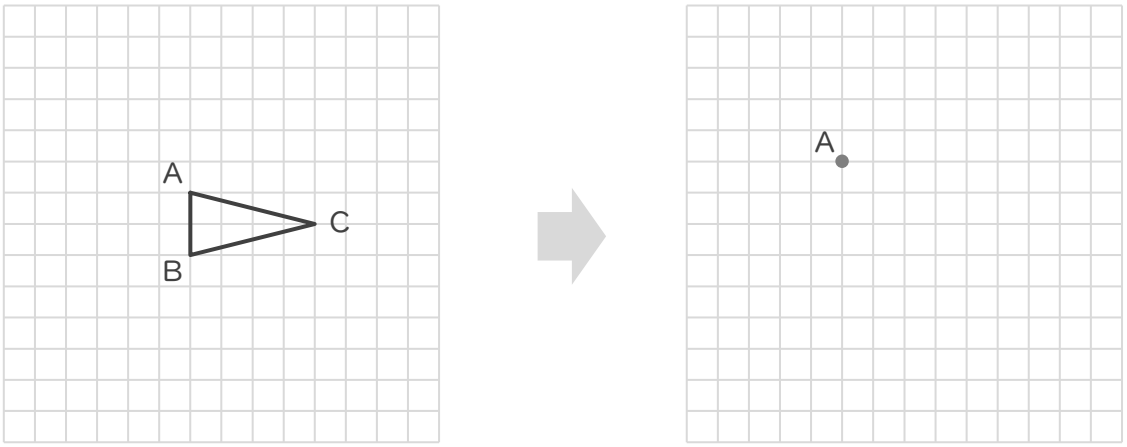

三角形ABCの 2倍 の拡大図

②

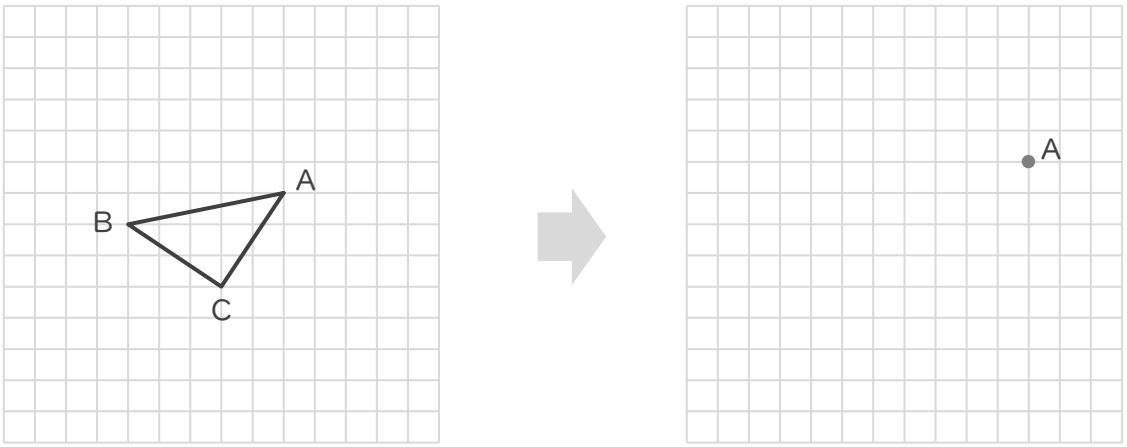

三角形ABCの 2倍 の拡大図

③

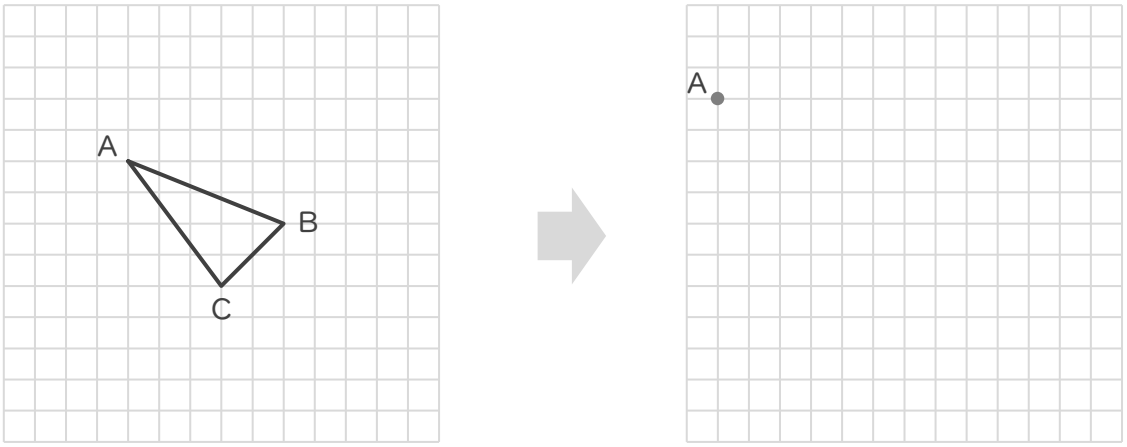

三角形ABCの 2倍 の拡大図

拡大図のかき方

年　　組　名前

/ 3

■ 頂点Aを中心として、次のような三角形の拡大図をかきましょう。

①

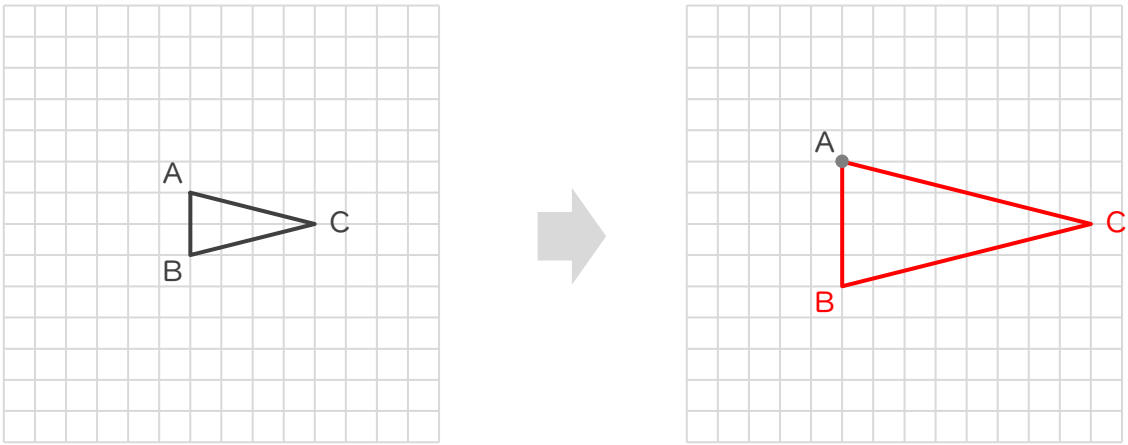

三角形ABCの 2倍 の拡大図

②

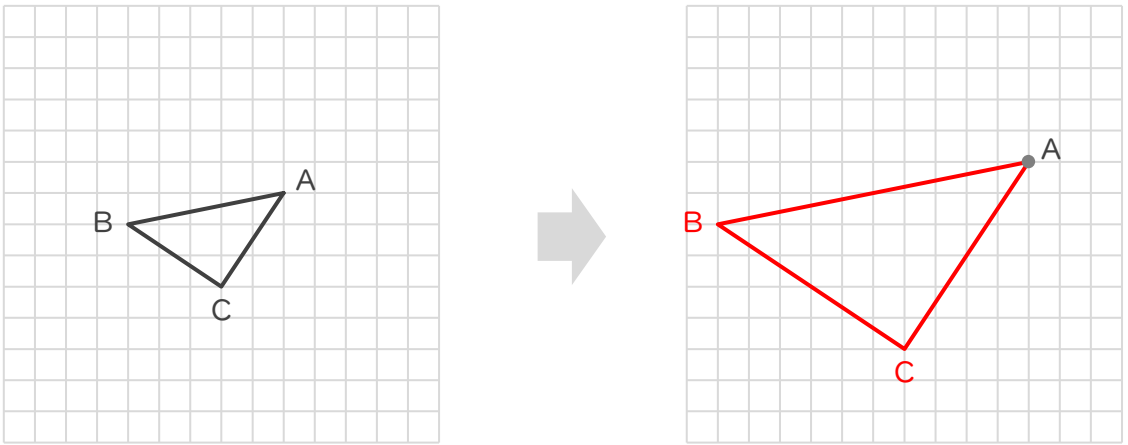

三角形ABCの 2倍 の拡大図

③

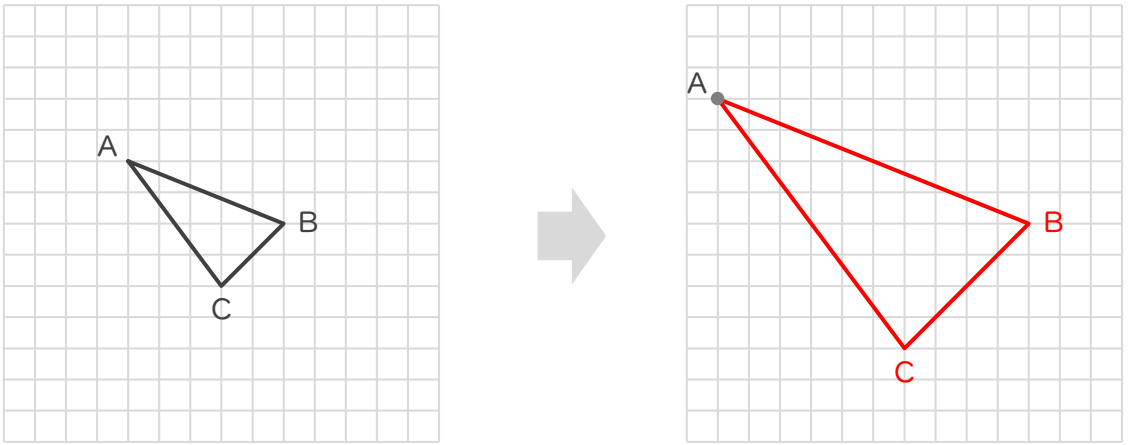

三角形ABCの 2倍 の拡大図