平行四辺形のかき方

年　　組　名前

/ 4

■ 三角定規を使って、示された2本の線を2辺とする平行四辺形をかきましょう。

①

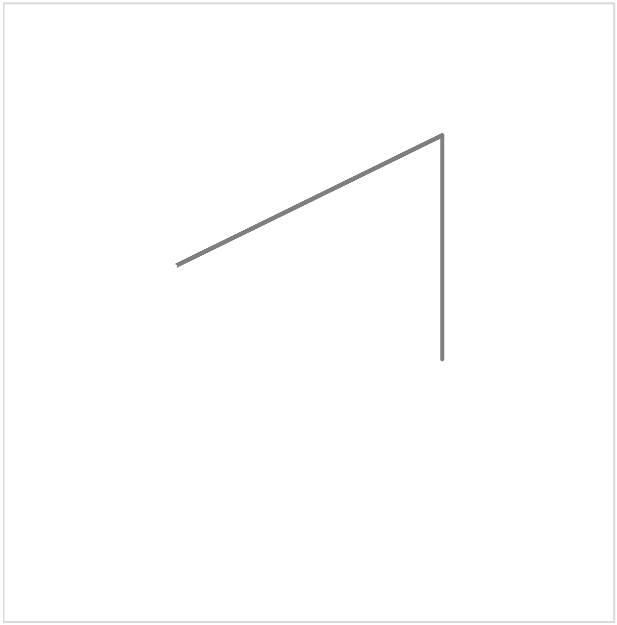

②

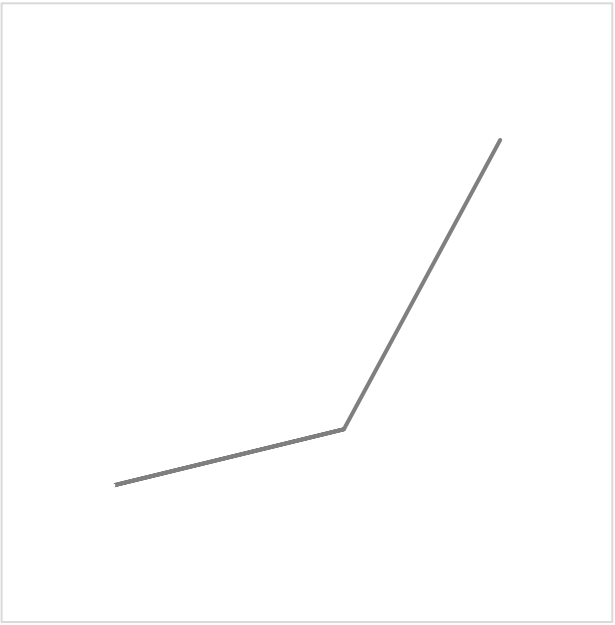

③

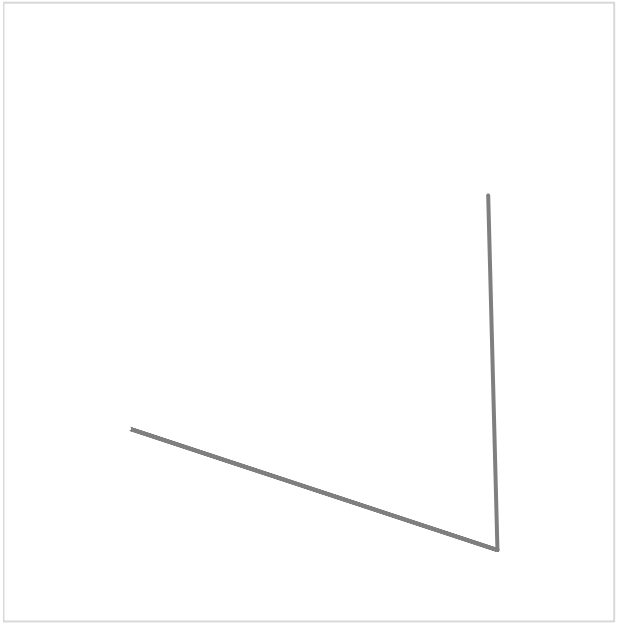

④

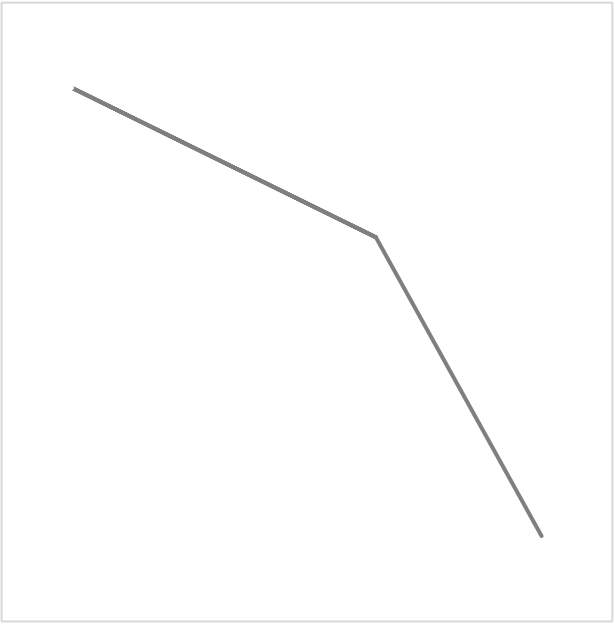

平行四辺形のかき方

年　　組　名前

/ 4

■ 三角定規を使って、示された2本の線を2辺とする平行四辺形をかきましょう。

①

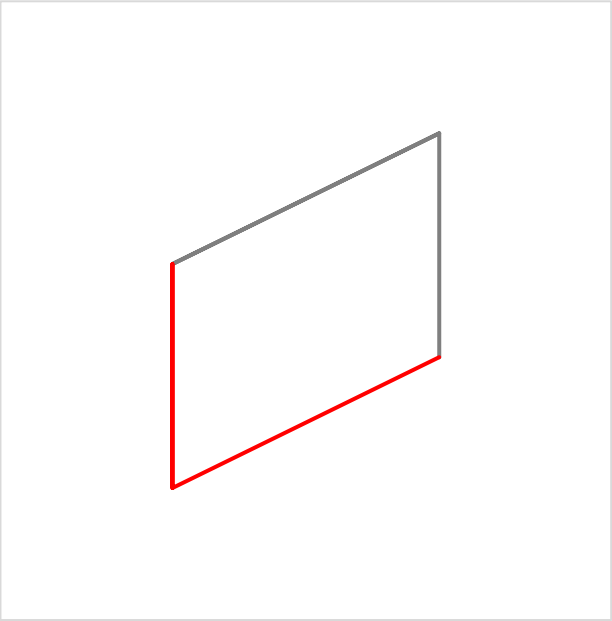

②

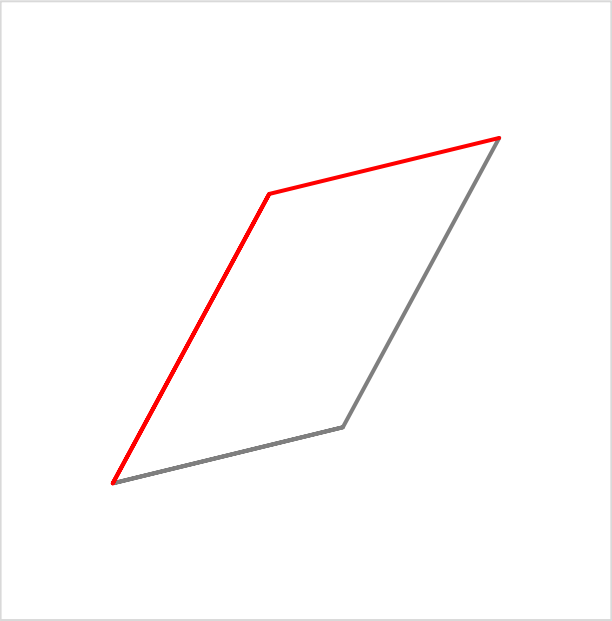

③

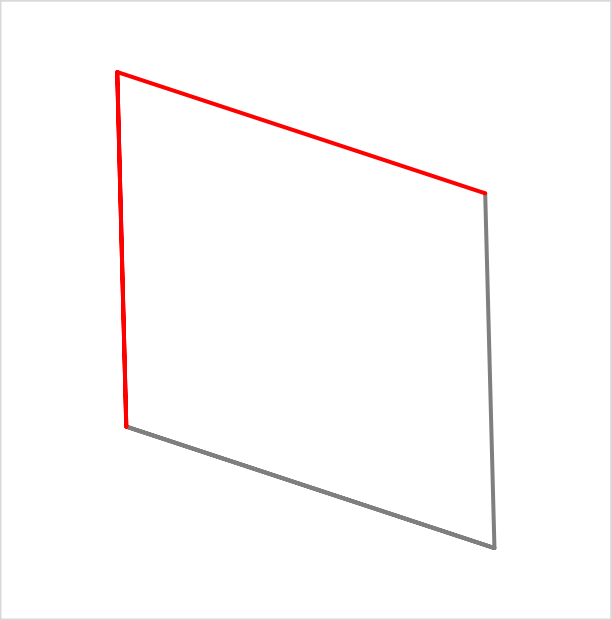

④

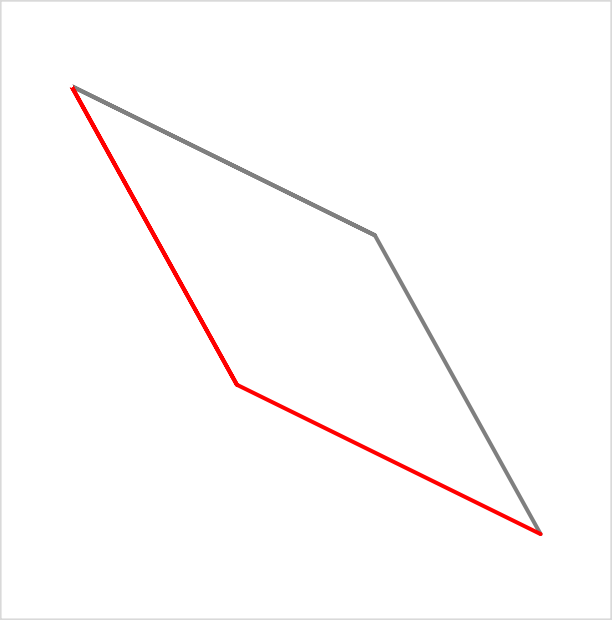